## ANNEXE 11 : Les diverses utilisations de l'eau

Nom : _____ Date : _____

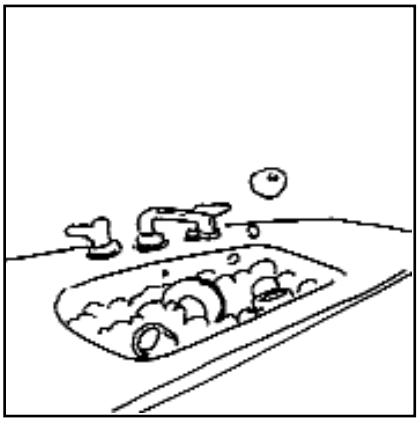

Décris à quoi sert l'eau sous chacune des images suivantes.

_____

_____

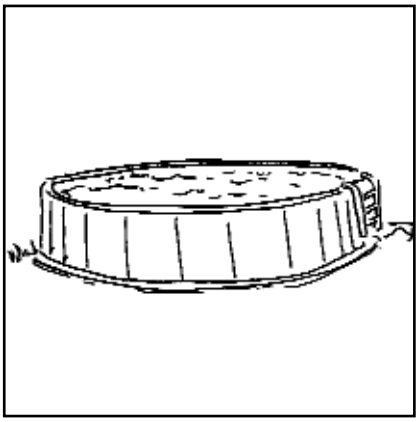

_____

_____

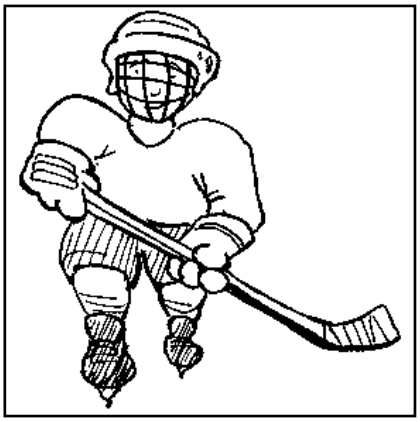

_____

_____

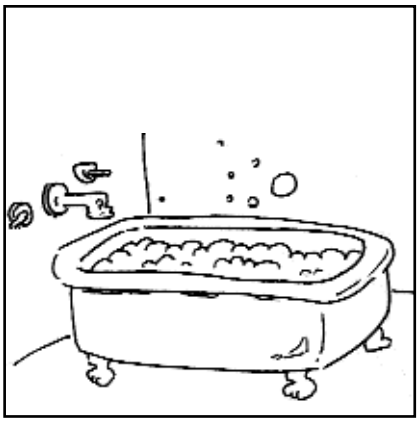

_____

_____

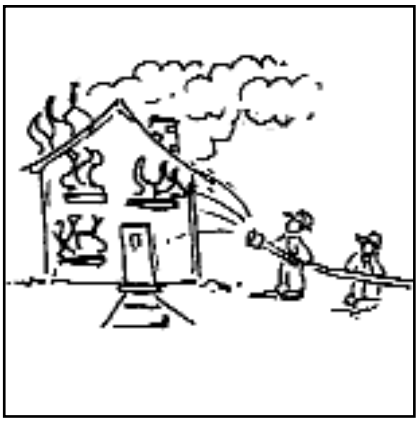

_____

_____

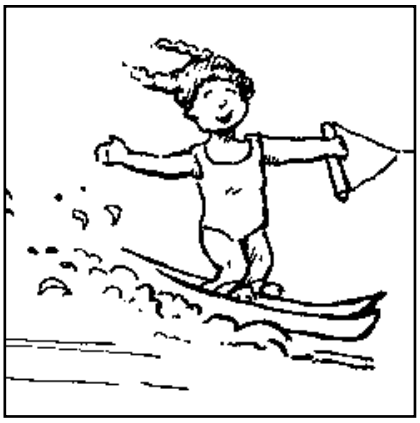

_____

_____

Dessine un exemple qui démontre l'utilité de l'eau.

C'est _____

_____.